Mecânica dos Sólidos

Tensões Normais e Cisalhantes

Prof. Dr. Daniel Caetano

2020 - 1

Objetivos

- Compreender a noção dos esforços internos
- Compreender os conceitos de tensões normais e cisalhantes e como elas surgem dentro de um corpo

- **Atividade Aula 8 – SAVA!**
- **Pós-Aula 08 – SAVA**
- **Pré-Aula 09 – SAVA**

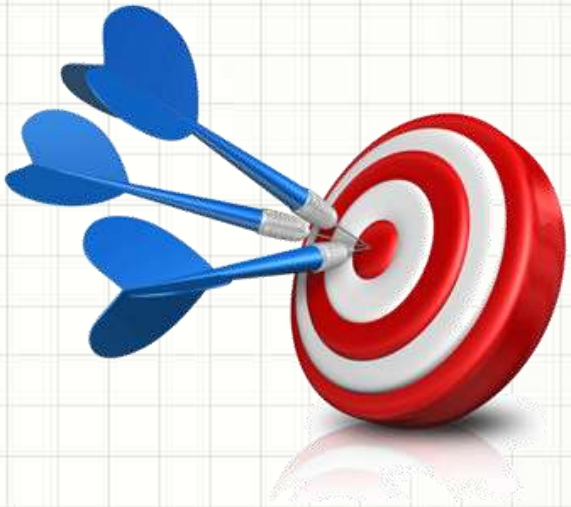

Material de Estudo

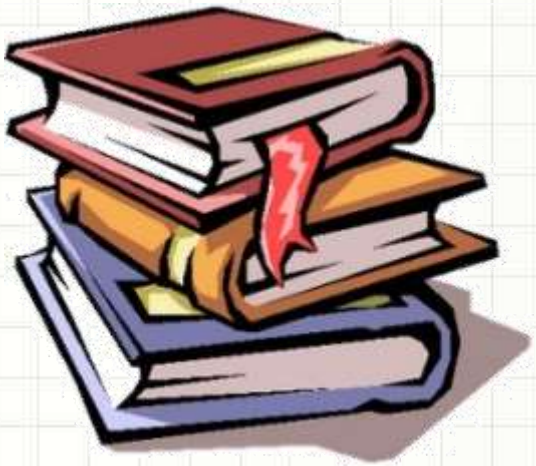

Material	Acesso ao Material
Apresentação	http://www.caetano.eng.br/ (Mecânica dos Sólidos – Aula 8)
Material Didático	-
Minha Biblioteca	-
Biblioteca Virtual	Resistência dos Materiais (Hibbeler, 7ª, cap. 1)

LEMBRETE: CONSULTAR O "DEPOIS" DA AULA 8 NO SAVA!
LEMBRETE: CONSULTAR O "ANTES" DA AULA 9 NO SAVA!

Forças Axiais e Tensões Normais

Força Axial

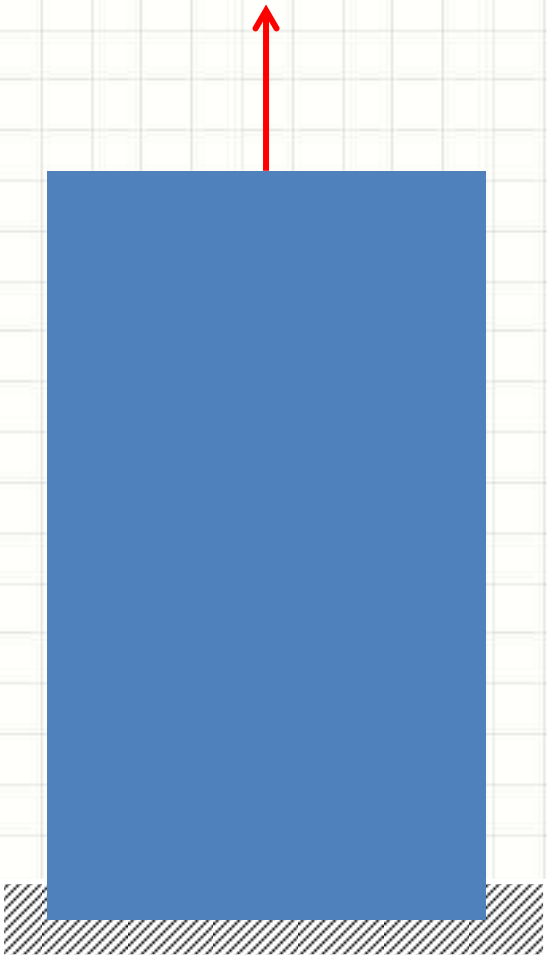

- Como entender a ruptura?

Esforço Solicitante

Força Axial x Tensão Normal

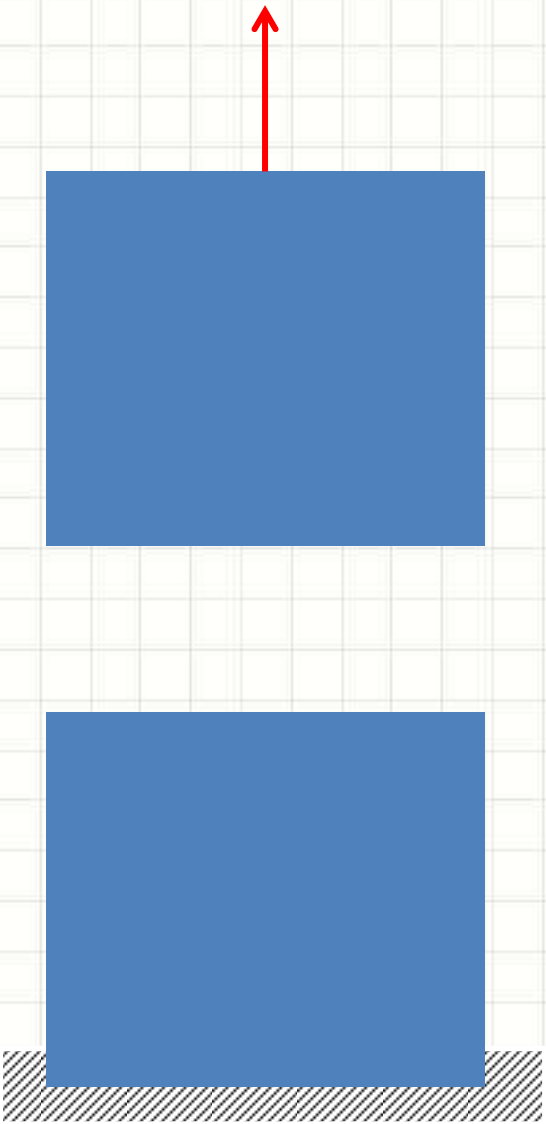

- Como entender a ruptura?

Força Axial x Tensão Normal

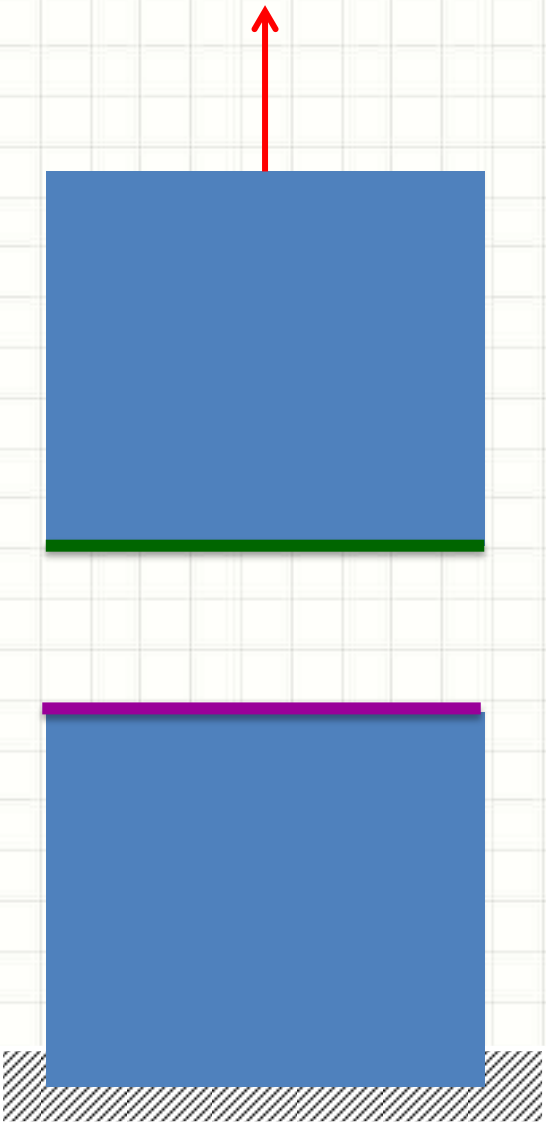

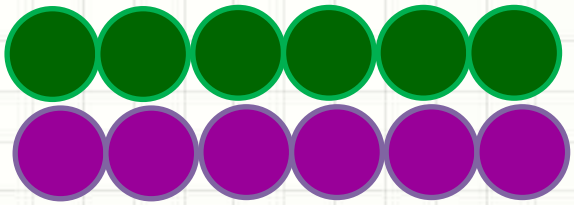

- Como entender a ruptura?
- Por que estas faces não se separam?
- Sólido!

Força Axial x Tensão Normal

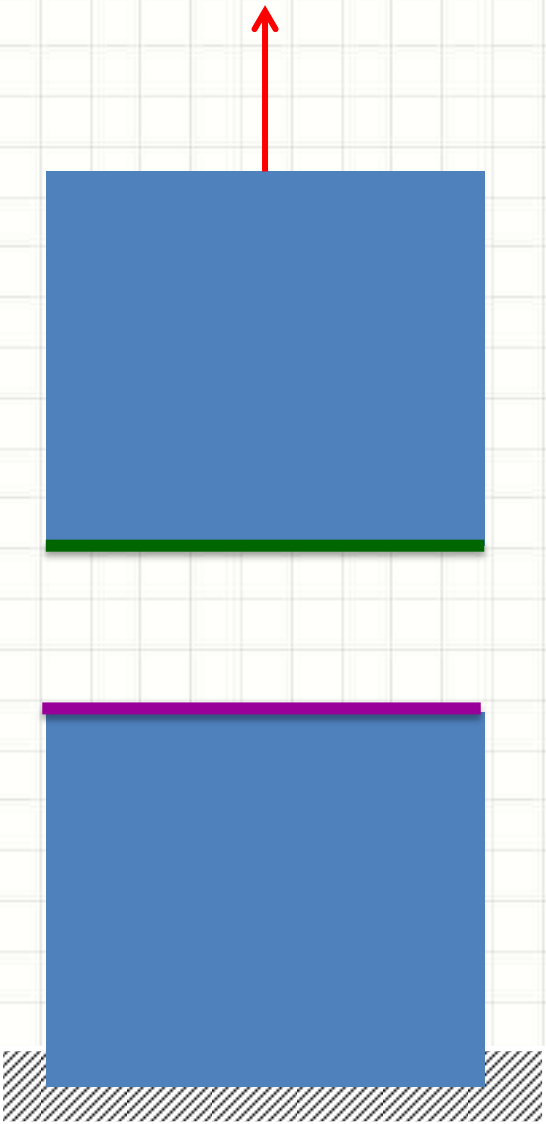

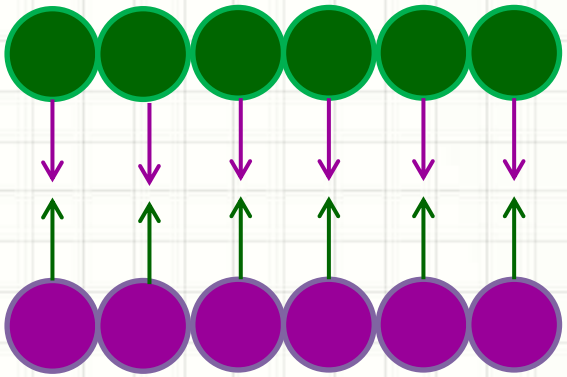

- Como entender a ruptura?
- Por que estas faces não se separam?
- Sólido!

Força Axial x Tensão Normal

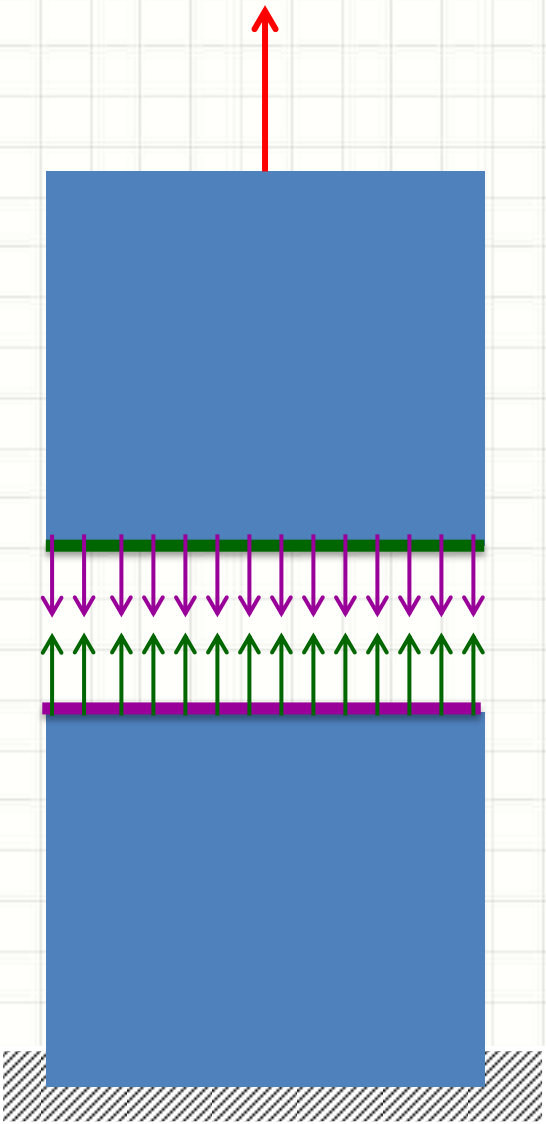

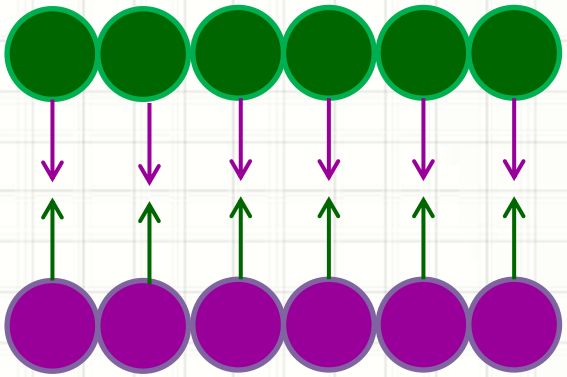

- Como entender a ruptura?
- Por que estas faces não se separam?
- Sólido!

Força Axial x Tensão Normal

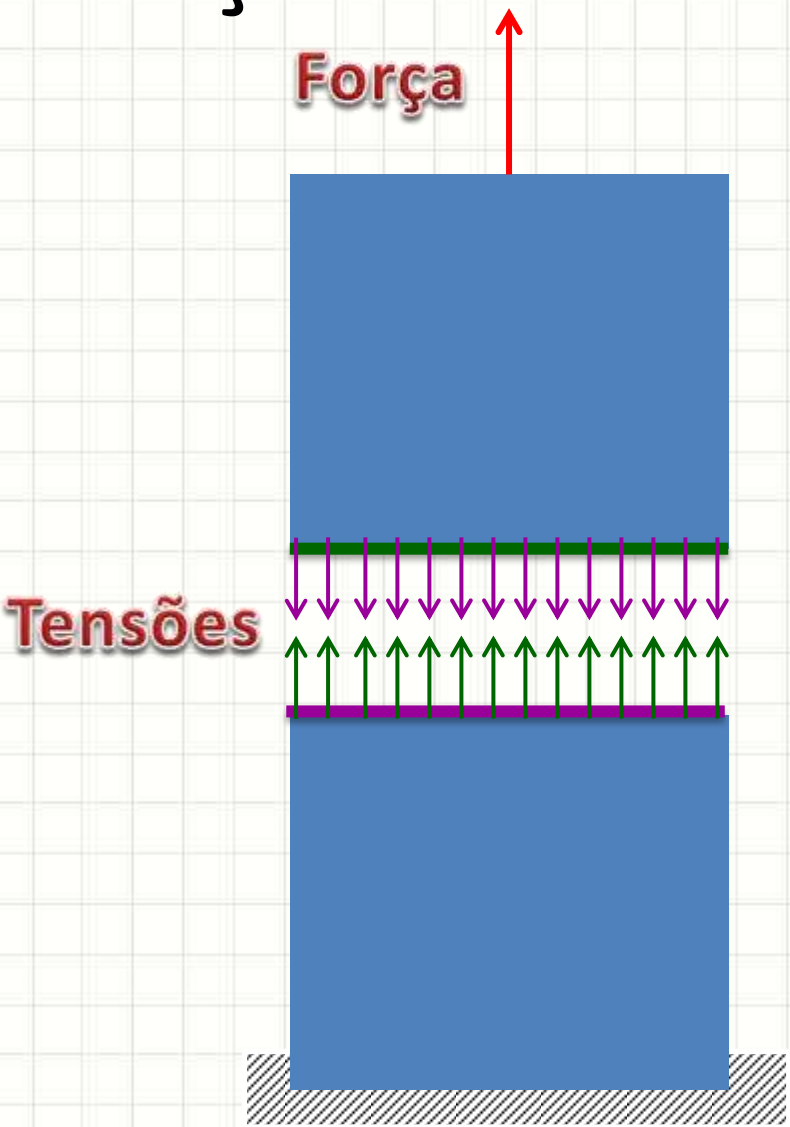

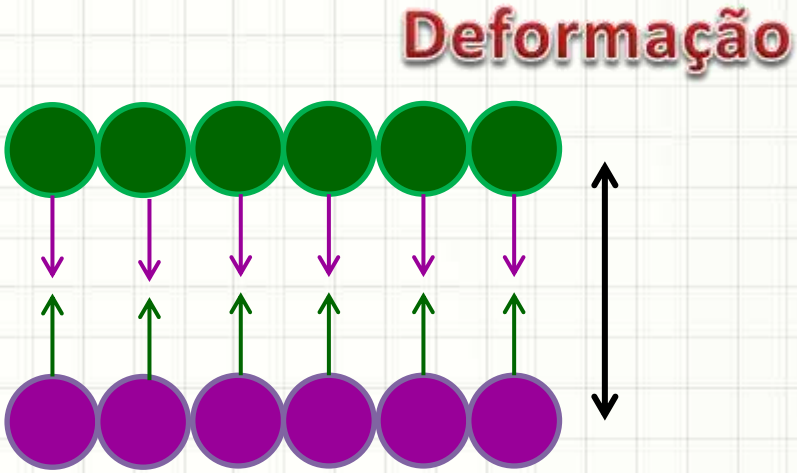

- Como entender a ruptura?
- Por que estas faces não se separam?
- Sólido!

- Resistência é **finita**!

Força Axial x Tensão Normal

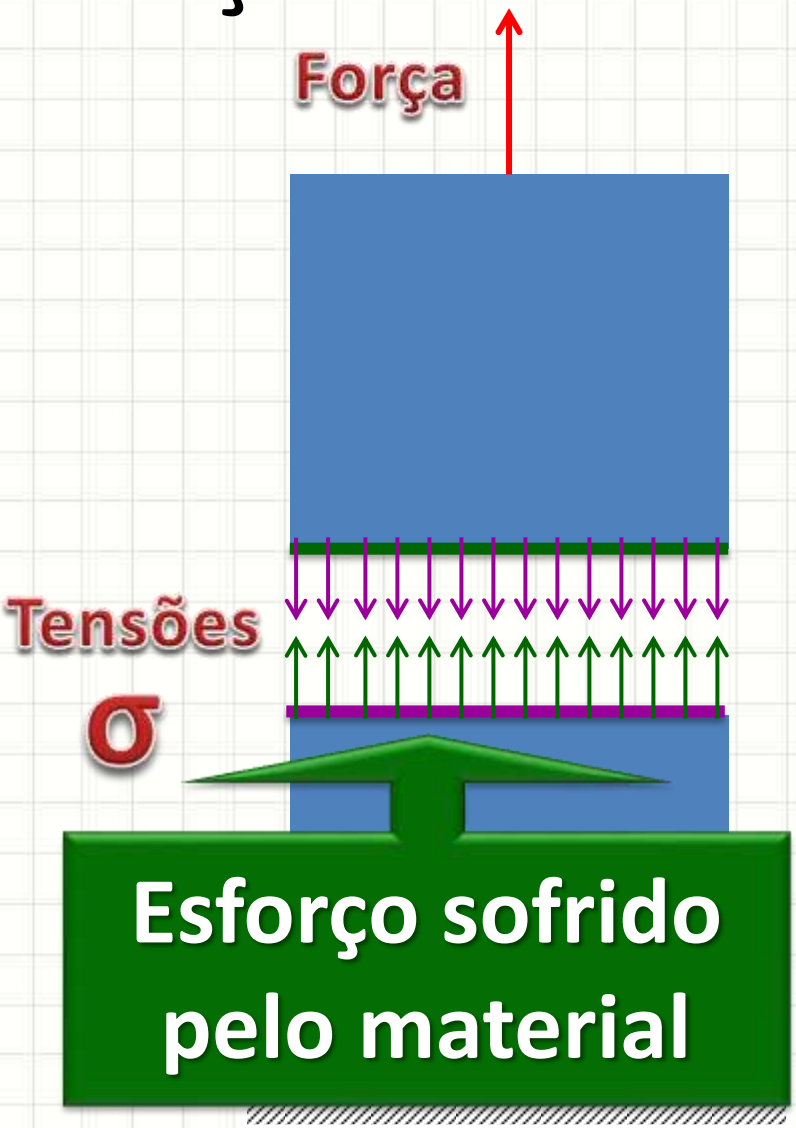

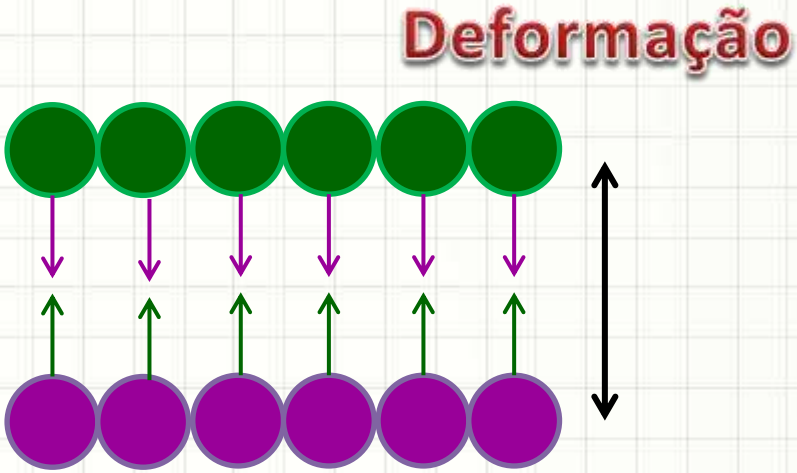

- Como entender a ruptura?
- Por que estas faces não se separam?
- Sólido!

- Resistência é **finita**!

Tensão Normal Média

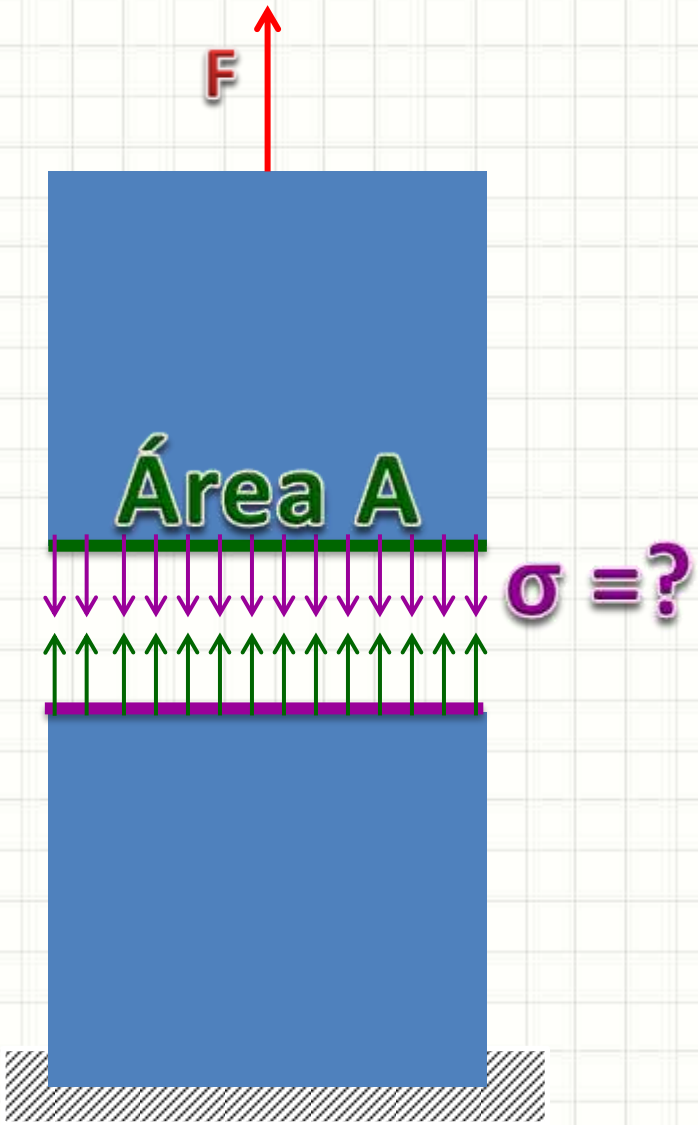

$$\sigma = \frac{F}{A}$$

- Unidade?

$$[\sigma] = \frac{N}{m^2} = Pa$$

- Tensão Normal pode ser:
  - Tração (+)

Tensão Normal Média

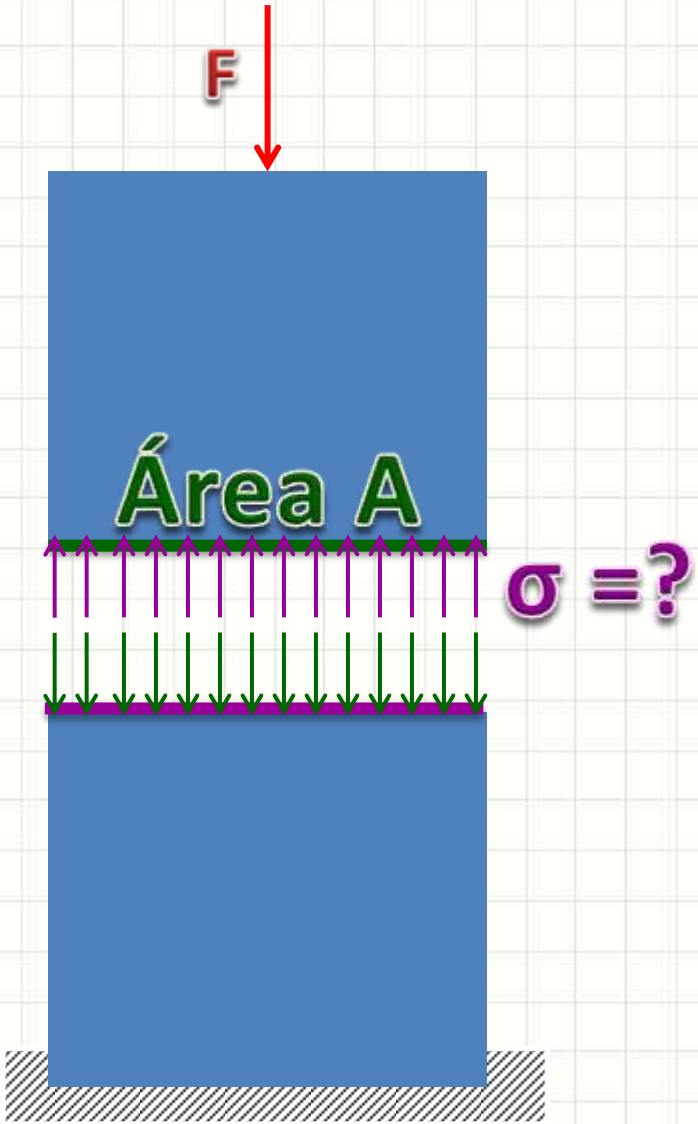

Tensão Admissível σ_{adm} : a maior tensão aceitável, por projeto

$$\sigma = \frac{F}{A}$$

- Unidade?

$$[\sigma] = \frac{N}{m^2} = Pa$$

- Tensão Normal pode ser:
  - Tração (+)
  - Compressão (-)

Exemplo

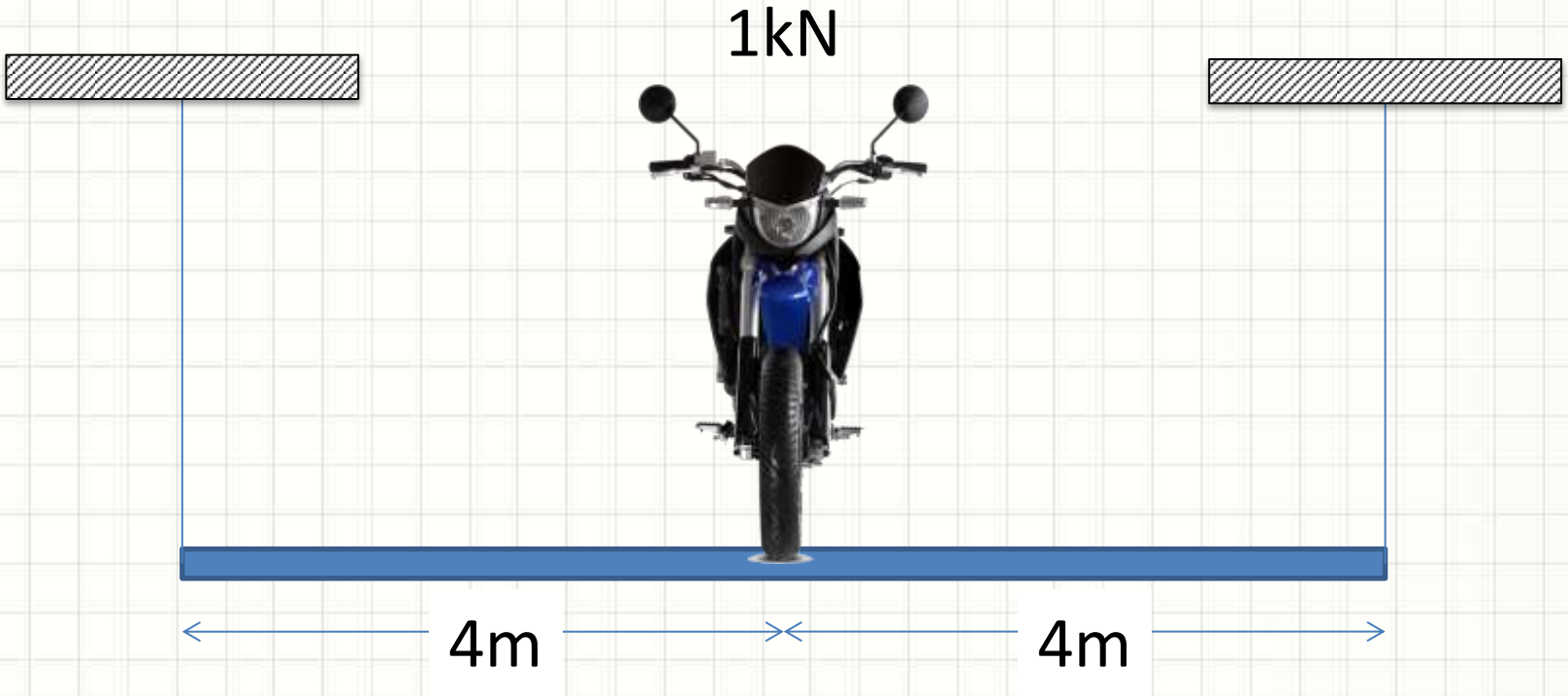

Qual o esforço realizado por cada cabo?
Ele resiste, se for CA-50A, ϕ=8?

Exemplo

Qual o esforço realizado por cada cabo?
Ele resiste, se for CA-50A, ϕ=8?

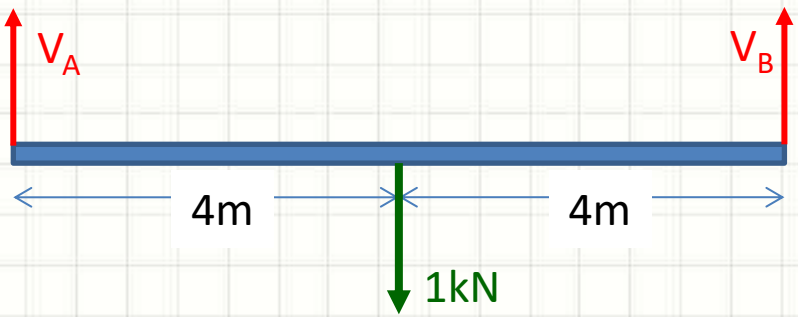

$$\sigma = \frac{F}{A}$$

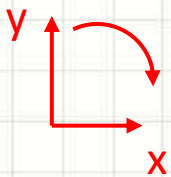

$$\sum F_x = 0 \Rightarrow ?$$

$$\sum F_y = 0 \Rightarrow \quad +V_A \quad -1000 \quad +V_B \quad = 0 \quad \Rightarrow \boldsymbol{V_B} = \quad \mathbf{1000} - \boldsymbol{V_A}$$

$$\sum M_B = 0 \Rightarrow \quad +(V_A.8) \quad -(1000.4) \quad = 0 \quad \Rightarrow 8.V_A = +4000 \quad \boxed{\Rightarrow \boldsymbol{V_A} = \mathbf{500}\boldsymbol{N}}$$

$$\boxed{\therefore \boldsymbol{V_B} = \mathbf{500}\boldsymbol{N}}$$

- Barra ϕ=8(mm)

$$\boldsymbol{A} = \boldsymbol{\pi}.\boldsymbol{R}^2 = \quad \boldsymbol{\pi}.\mathbf{0,004}^2 = \boxed{\mathbf{5.10^{-5}}}$$

$$\sigma = \frac{500}{5.10^{-5}} \quad = 100.10^5$$

$$\boxed{\sigma = 10.000.000\ Pa} \qquad \boxed{\sigma = 10MPa}$$

Exemplo

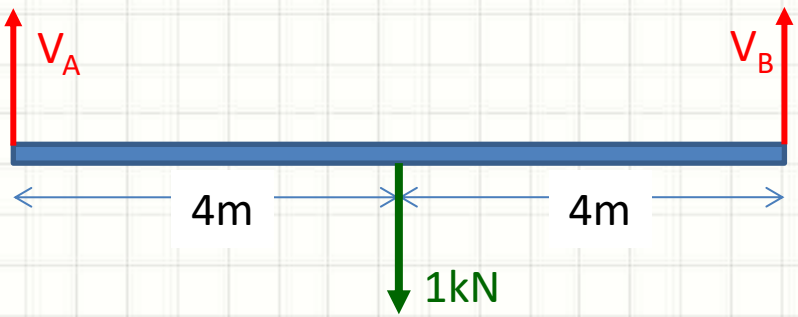

Qual o esforço realizado por cada cabo?
Ele resiste, se for CA-50A, ϕ=8?

$\boxed{V_A = 500N}$ $\boxed{V_B = 500N}$

$\boxed{\sigma = 10MPa}$

- CA-50A?
  - Tensão Admissível da barra de aço
  - 50kN/cm^2 = 50.000N/cm^2
  - 1m^2 tem 10.000cm^2
  - 50kN/cm^2 = 50.000 * 10.000 N/m^2 = **500MPa**

Exercício

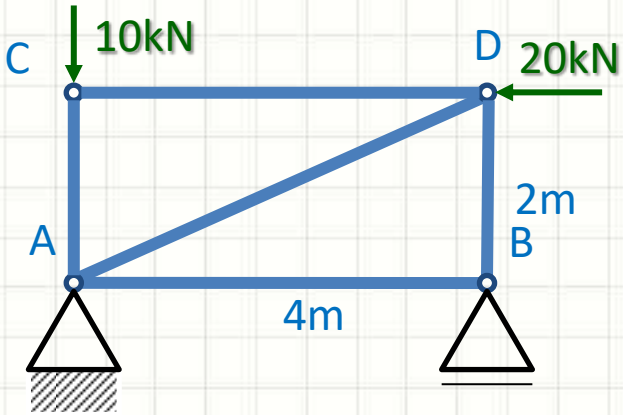

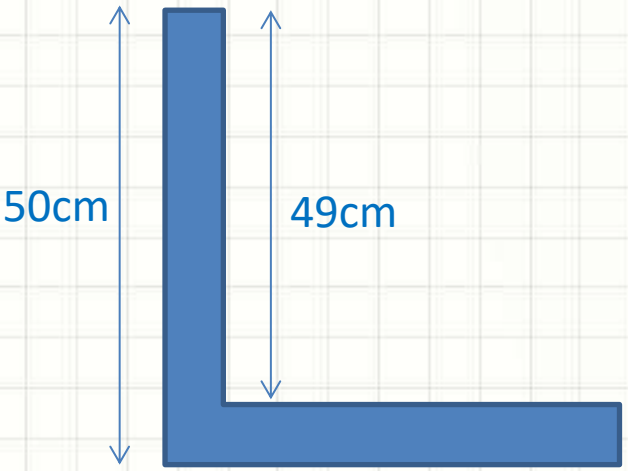

Considere a treliça abaixo, em que a barra AB está sujeita a uma tração de 10kN, calcule a tensão normal no material, sabendo que sua seção transversal tem o seguinte formato:

$$\sigma \approx 1\text{MPa}$$

Outro Exemplo

Exemplo – Tensão no Trecho Crítico

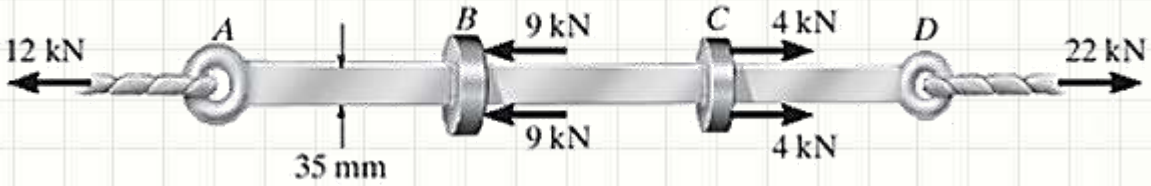

- Múltiplas cargas: diagrama de normal
- Barra de 10mm de espessura (cte)

Exemplo – Tensão no Trecho Crítico

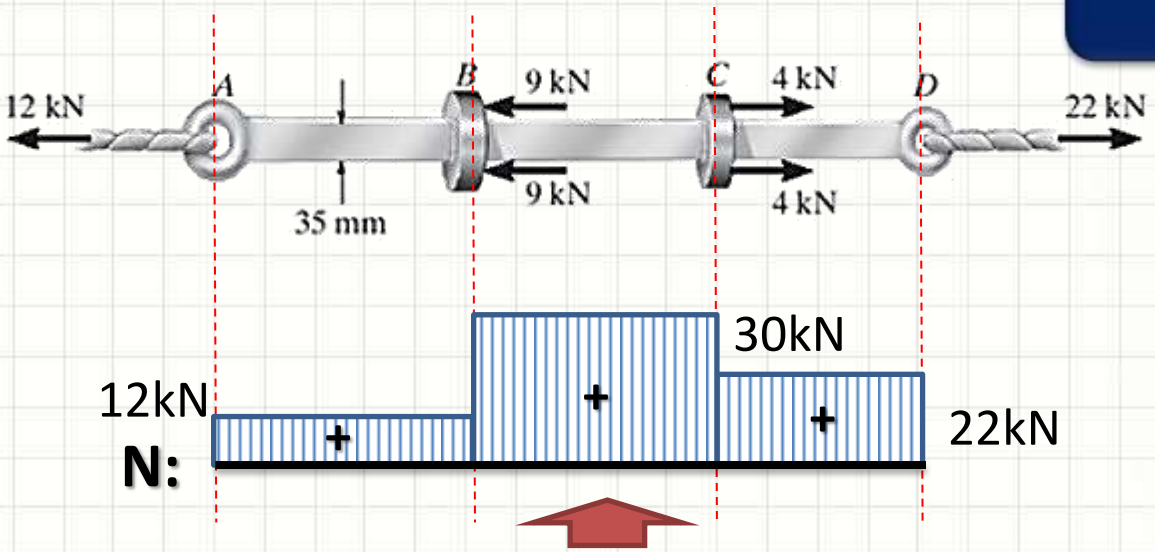

- Múltiplas cargas: diagrama de normal
- Barra de 10mm de espessura (cte)

Mesma lógica do diagrama de cortante

$$A = 0,010 \,.\, 0,035 = \boxed{3,5.10^{-4}}$$

$$\sigma = \frac{30000}{3,5.10^{-4}} = 85,7.10^{6}$$

$$\boxed{\sigma = 85,7MPa}$$

Forças Cortantes e Tensões Cisalhantes

Força Cortante x Tensão de Cisalhamento

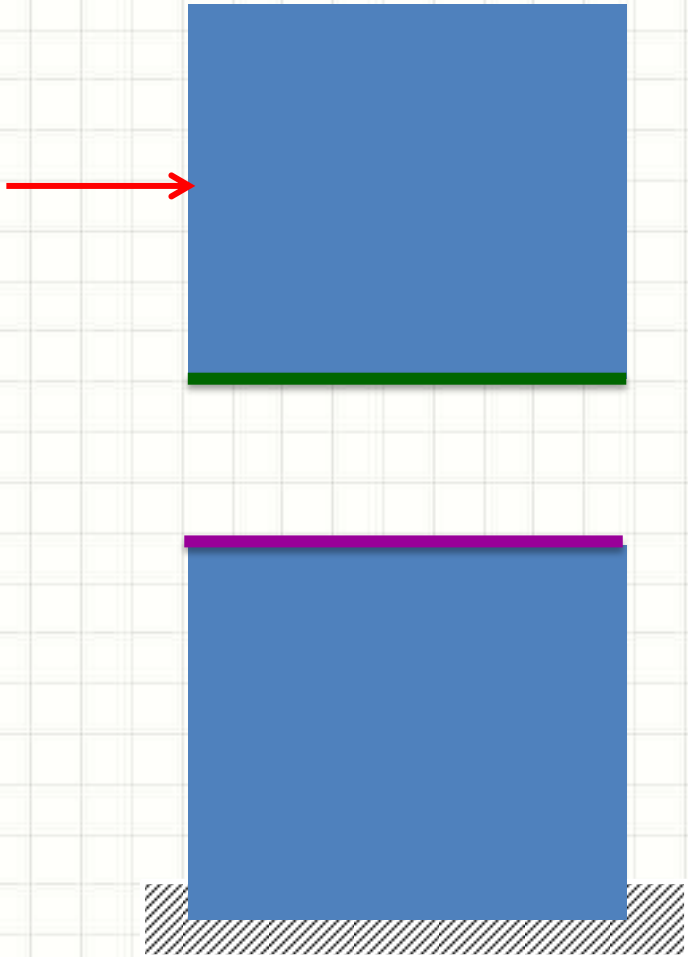

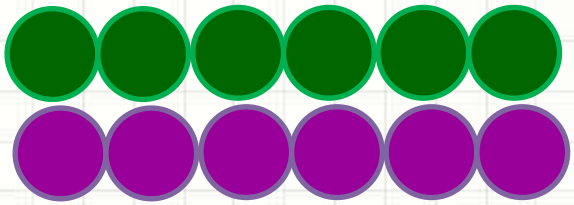

- E no caso de cortante?
- Por que estas faces não se separam?
- Sólido!

Força Cortante x Tensão de Cisalhamento

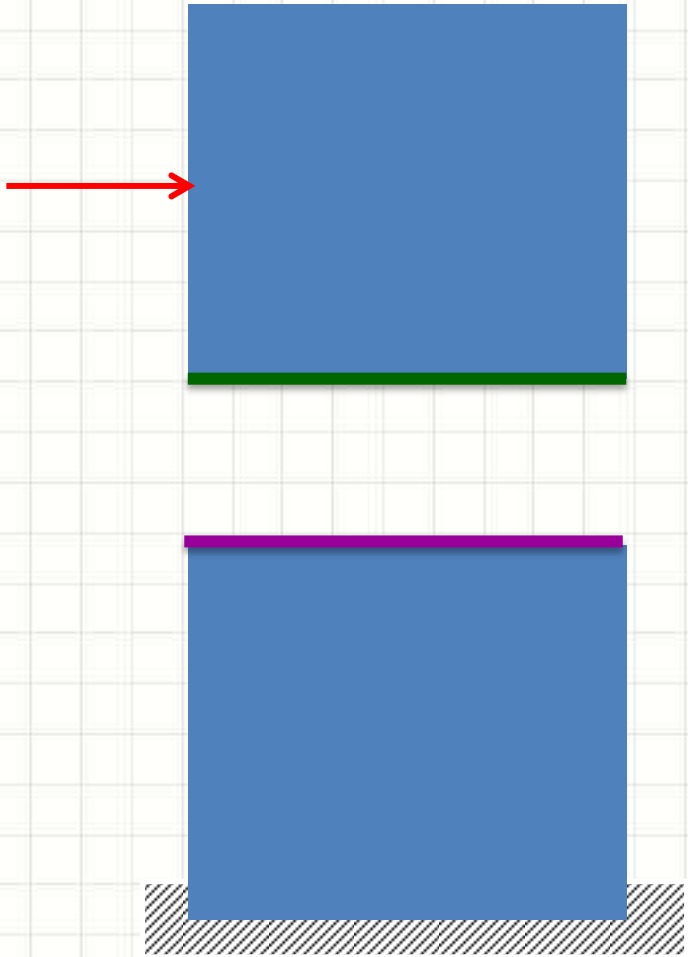

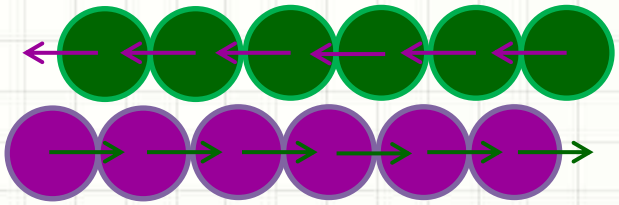

- E no caso de cortante?
- Por que estas faces não se separam?
- Sólido!

Força Cortante x Tensão de Cisalhamento

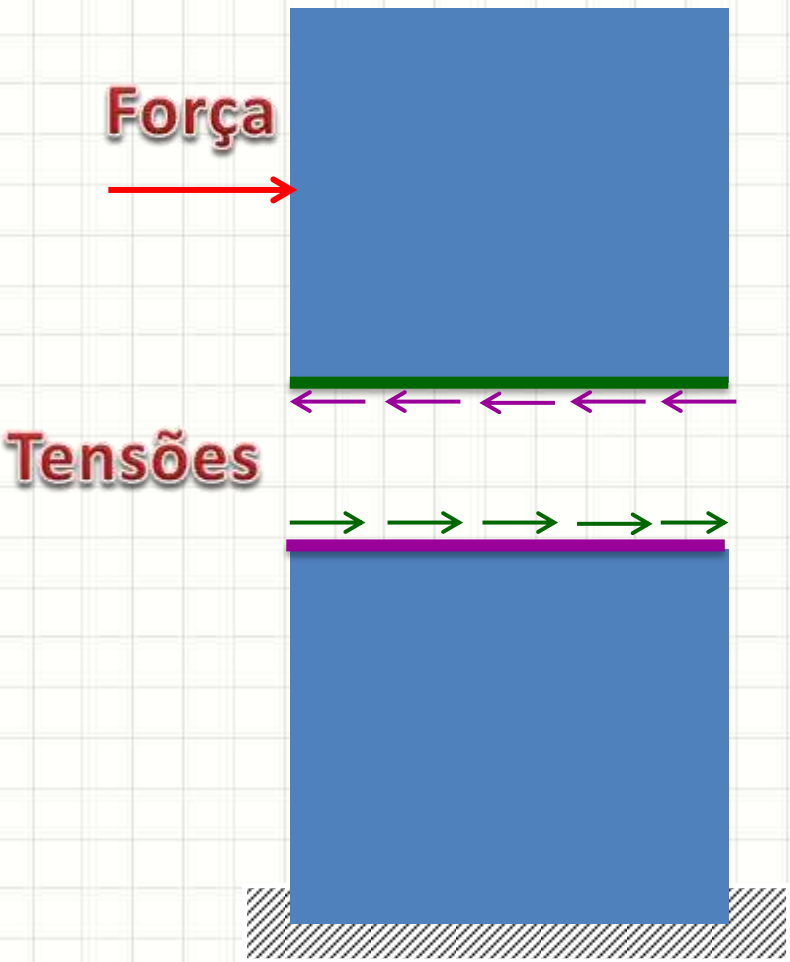

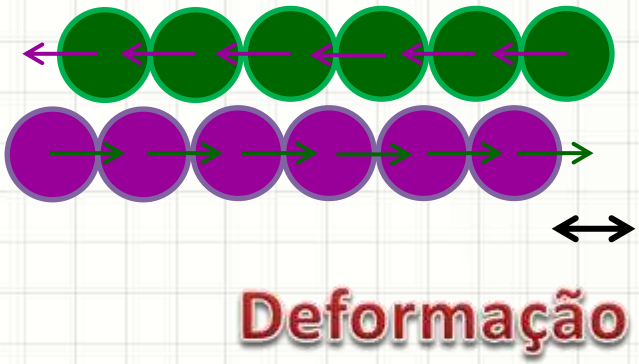

- E no caso de cortante?
- Por que estas faces não se separam?
- Sólido!

Força Cortante x Tensão de Cisalhamento

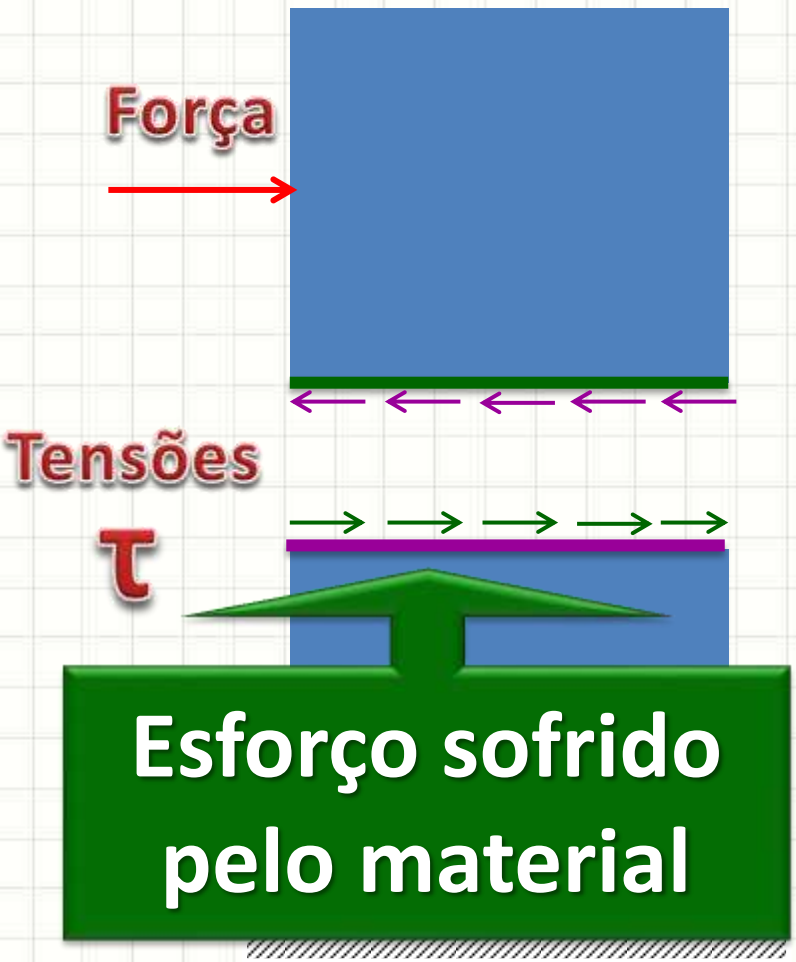

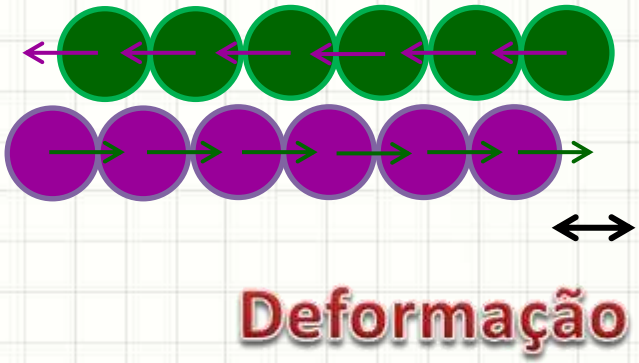

- E no caso de cortante?
- Por que estas faces não se separam?
- Sólido!

Tensão de Cisalhamento Média

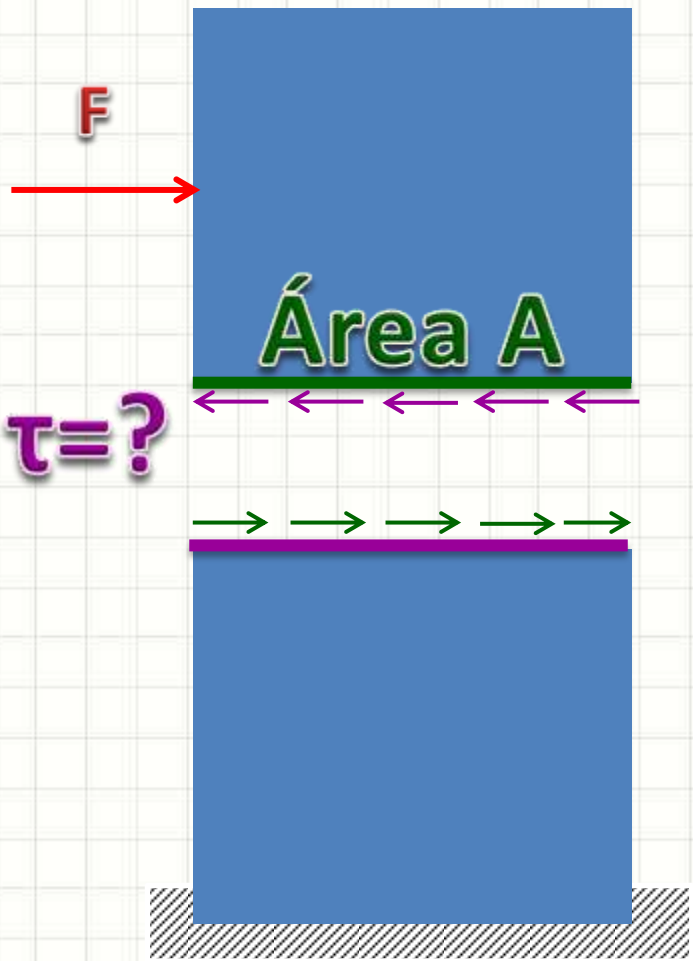

$$\tau = \frac{F}{A}$$

- Unidade?

$$[\tau] = \frac{N}{m^2} = Pa$$

Exemplo

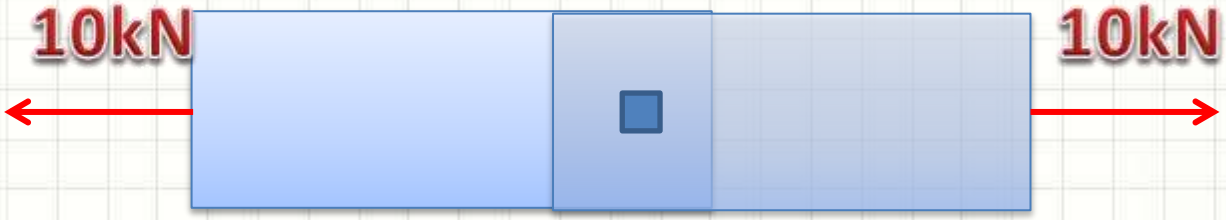

Calcule a tensão de cisalhamento média no parafuso “frouxo” de seção quadrada de 2cm

Exemplo

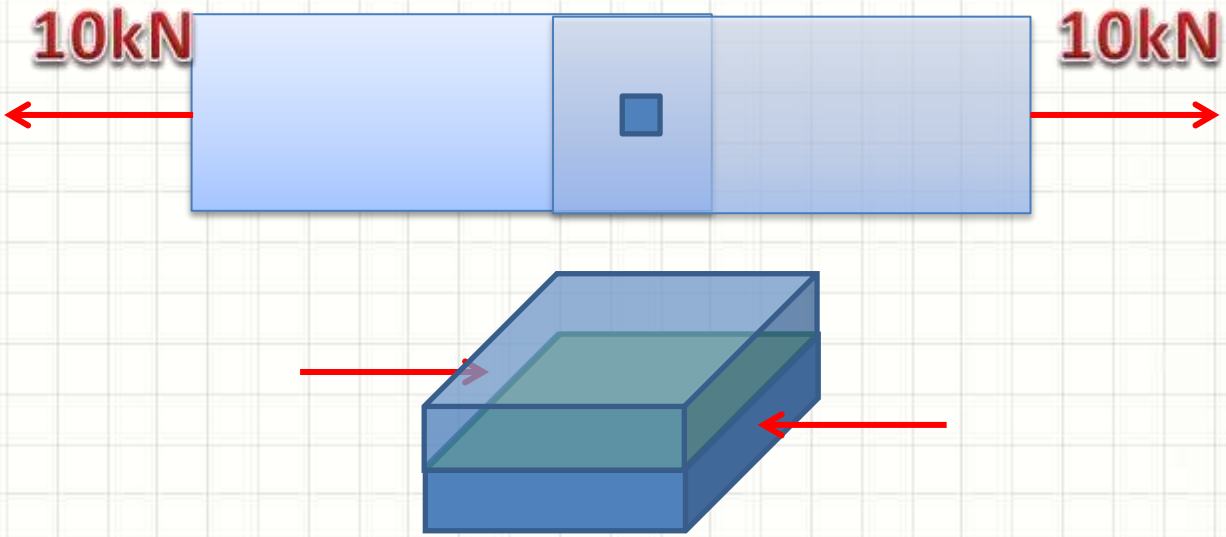

Calcule a tensão de cisalhamento média no parafuso “frouxo” de seção quadrada de 2cm

$$\boldsymbol{A = L^2 = \quad 0,02^2 =} \quad \boxed{\mathbf{4.10^{-4}}} \qquad \tau = \frac{10000}{4.10^{-4}} \quad = 2500.10^4$$

$$\boxed{\tau = 25.000.000\ Pa} \qquad \boxed{\tau = 25MPa}$$

Exercício

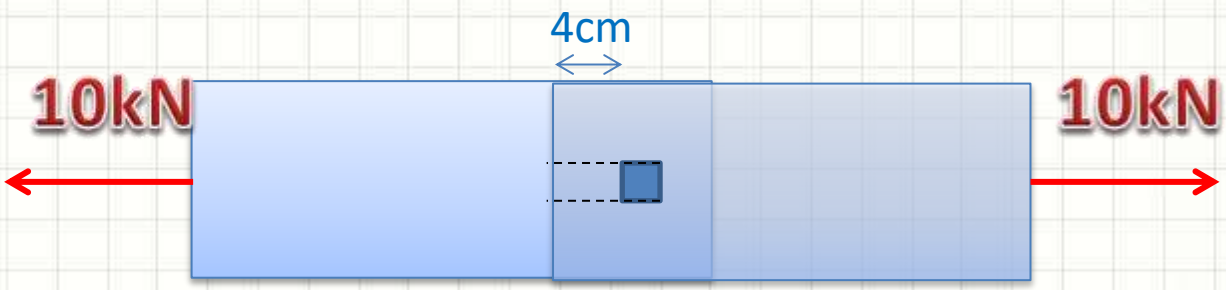

Sabendo que a chapa do exercício anterior tem 1cm de espessura, calcule a tensão média de cisalhamento na região indicada.

Exercício

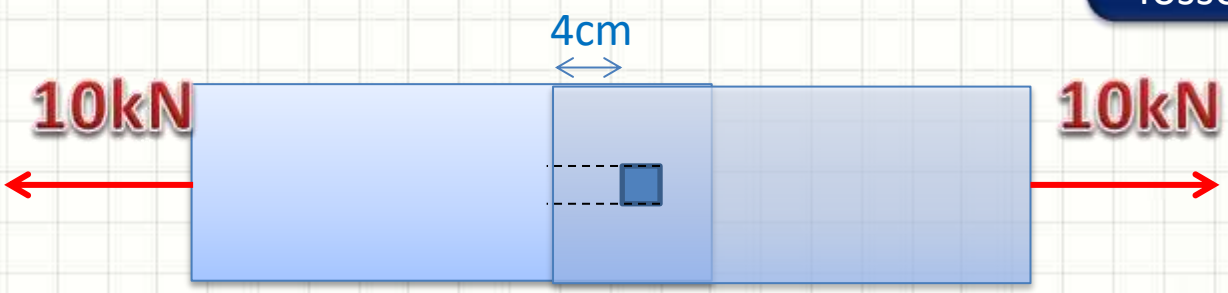

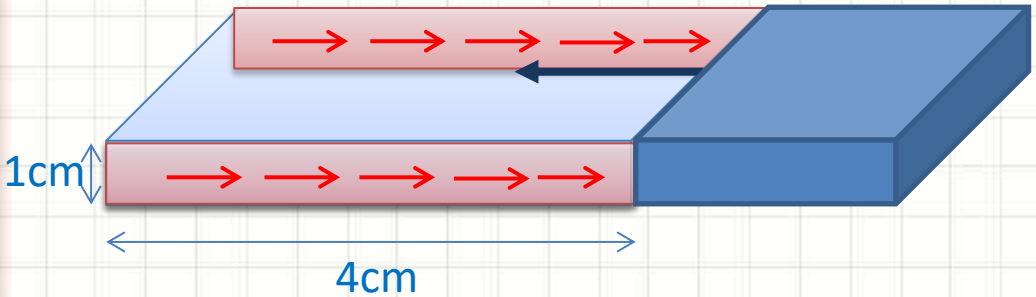

Sabendo que a chapa do exercício anterior tem 1cm de espessura, calcule a tensão média de cisalhamento na região indicada.

O que mudaria se parafuso não fosse "frouxo"?

$$\boldsymbol{A = 2.(0,01.0,04) = \boxed{8.10^{-4}}}$$

$$\tau = \frac{10000}{8.10^{-4}} = 1250.10^{4}$$

$$\boxed{\tau = 12{,}5MPa}$$

Tensões em Ligações de Chapas

Tensões em Ligações de Chapas

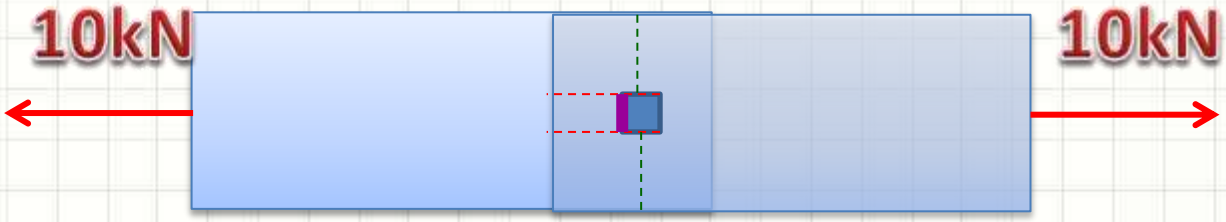

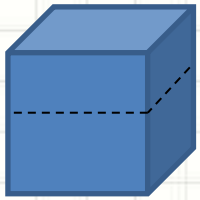

- Situação de parafuso, muito a dimensionar

  - Cisalhamento no parafuso
  - Cisalhamento na barra
  - Tensão normal na barra
  - Esmagamento na barra/parafuso
    - Esforço resistido por uma área reduzida
  - Cisalhamento entre as barras (simples x duplo)

Esforços / Cortes Diagonais e Tensões Combinadas

Esforços em Qualquer Direção

- Até agora falamos de esforços aplicados
  - Perpendicularmente à seção transversal
  - Paralelamente à seção transversal

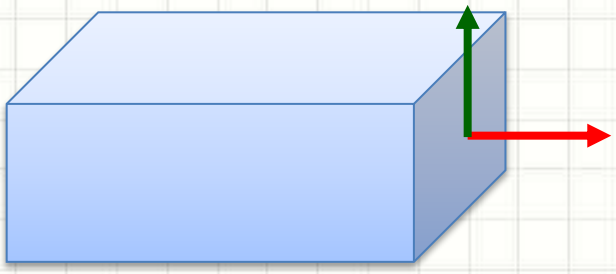

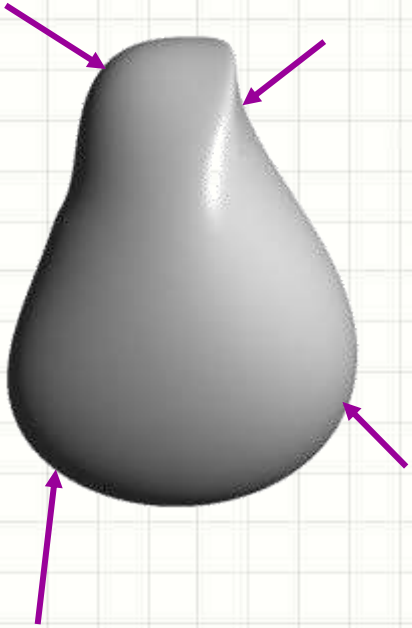

- Os esforços serão sempre assim?

Esforços em Qualquer Direção

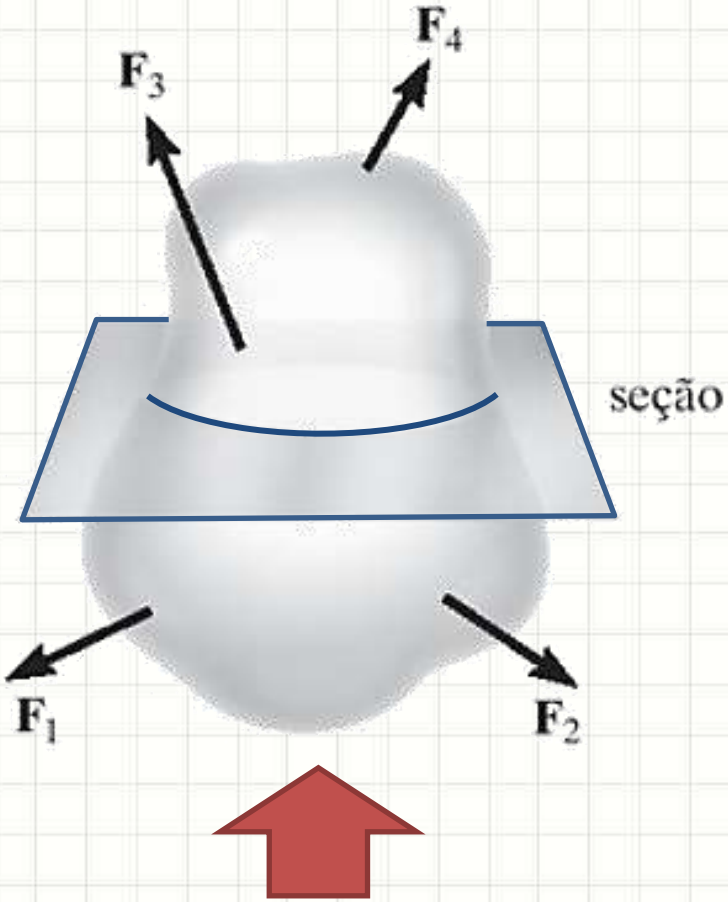

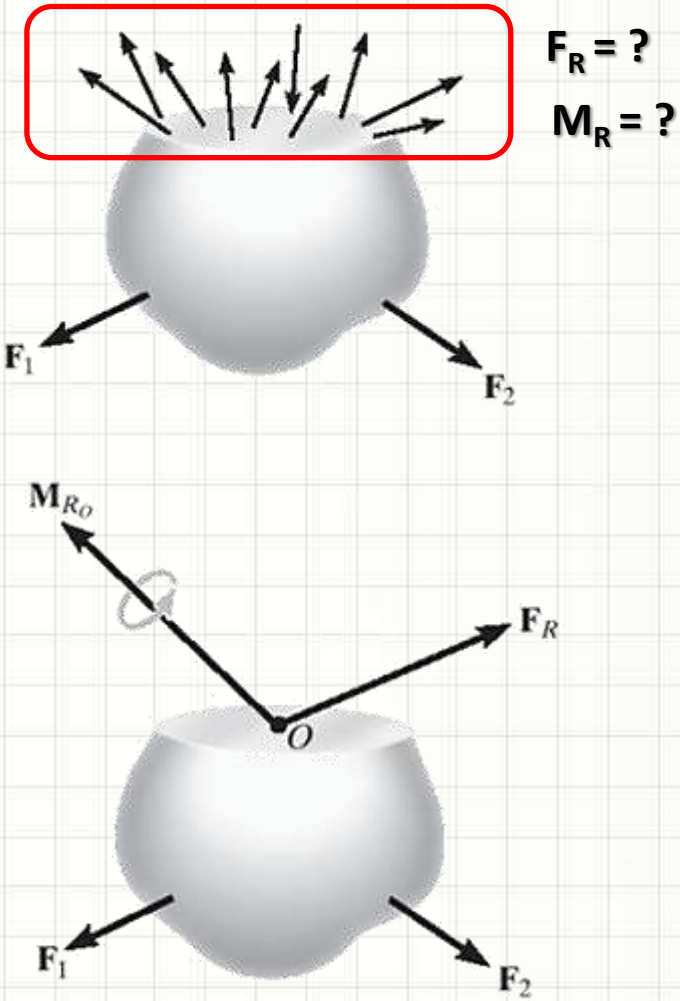

- Vamos analisar um caso mais genérico

Esforços em Qualquer Direção

- Vamos analisar um caso mais genérico

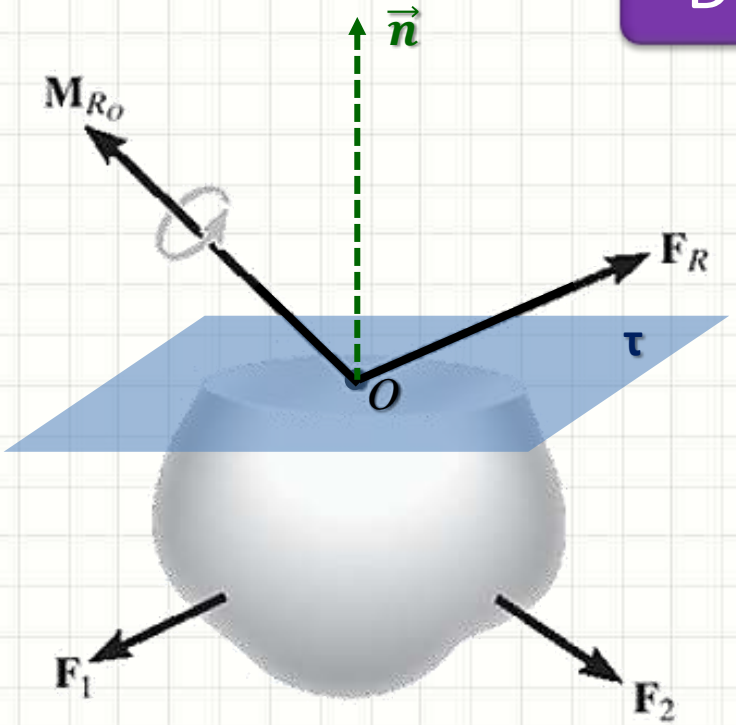

Decompor?

Esforços em Qualquer Direção

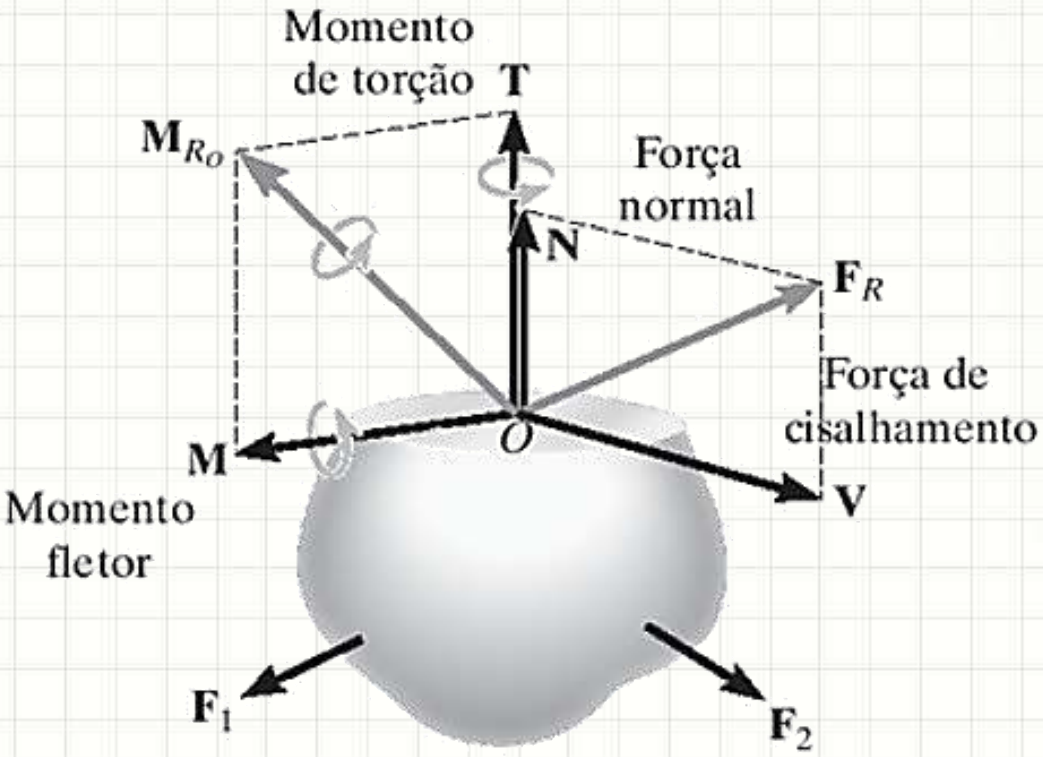

- Vamos analisar um caso mais genérico

Esforços em Qualquer Direção

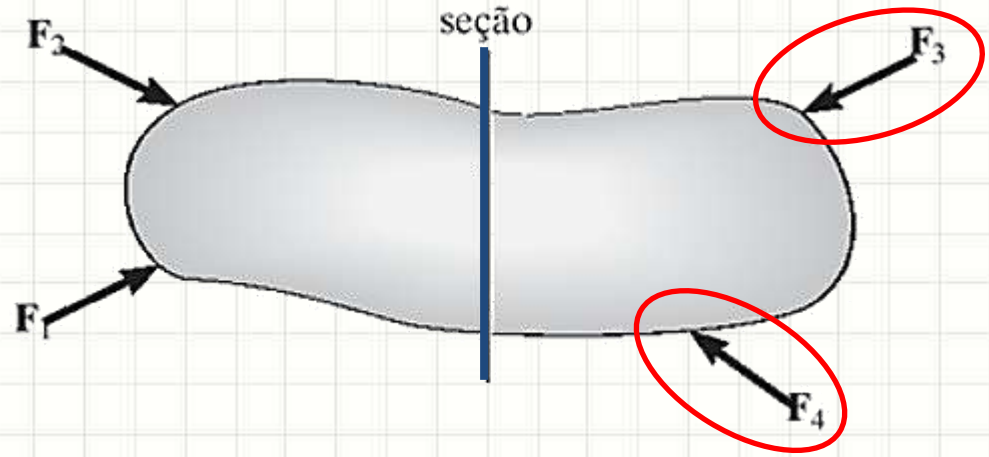

- No plano, é aplicação do teorema do corte

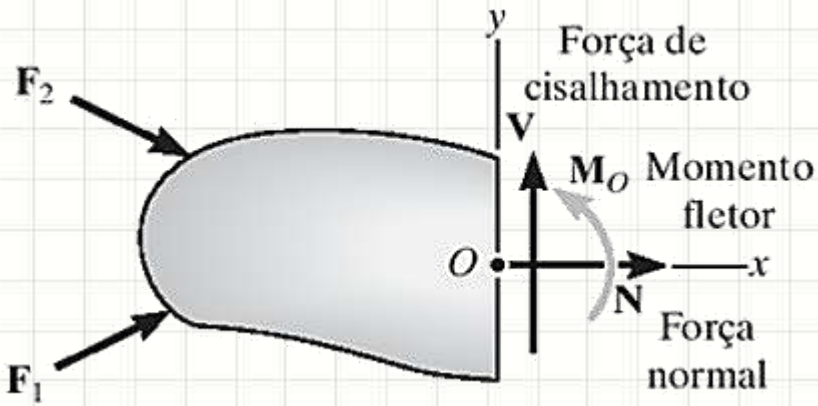

Esforços equivalentes na seção

"decomposição das resultantes no plano da seção transversal e na direção normal a esse plano"

Conclusões

Resumo

- Forças axiais e cortantes
  - Geram tensões normais e de cisalhamento
- Tensões Admissíveis: verificação do material
- Esforços genéricos: decomposição
- **TAREFA**: Exercícios Aula 8

SAVA8/9!

- Aula online e leitura do livro

- Deformação dos materiais?
  - Quais são os tipos de deformação?
  - Como medi-las?

PERGUNTAS?

Exercício para casa

- Leia os exemplos 1.6 a 1.12 do Hibbeler, 7ª ed.

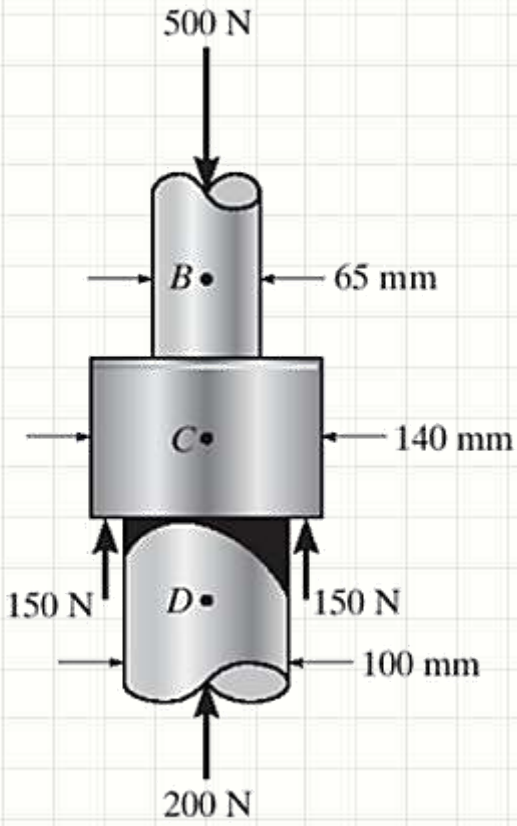

- Determine as tensões normais nos pontos B, C e D